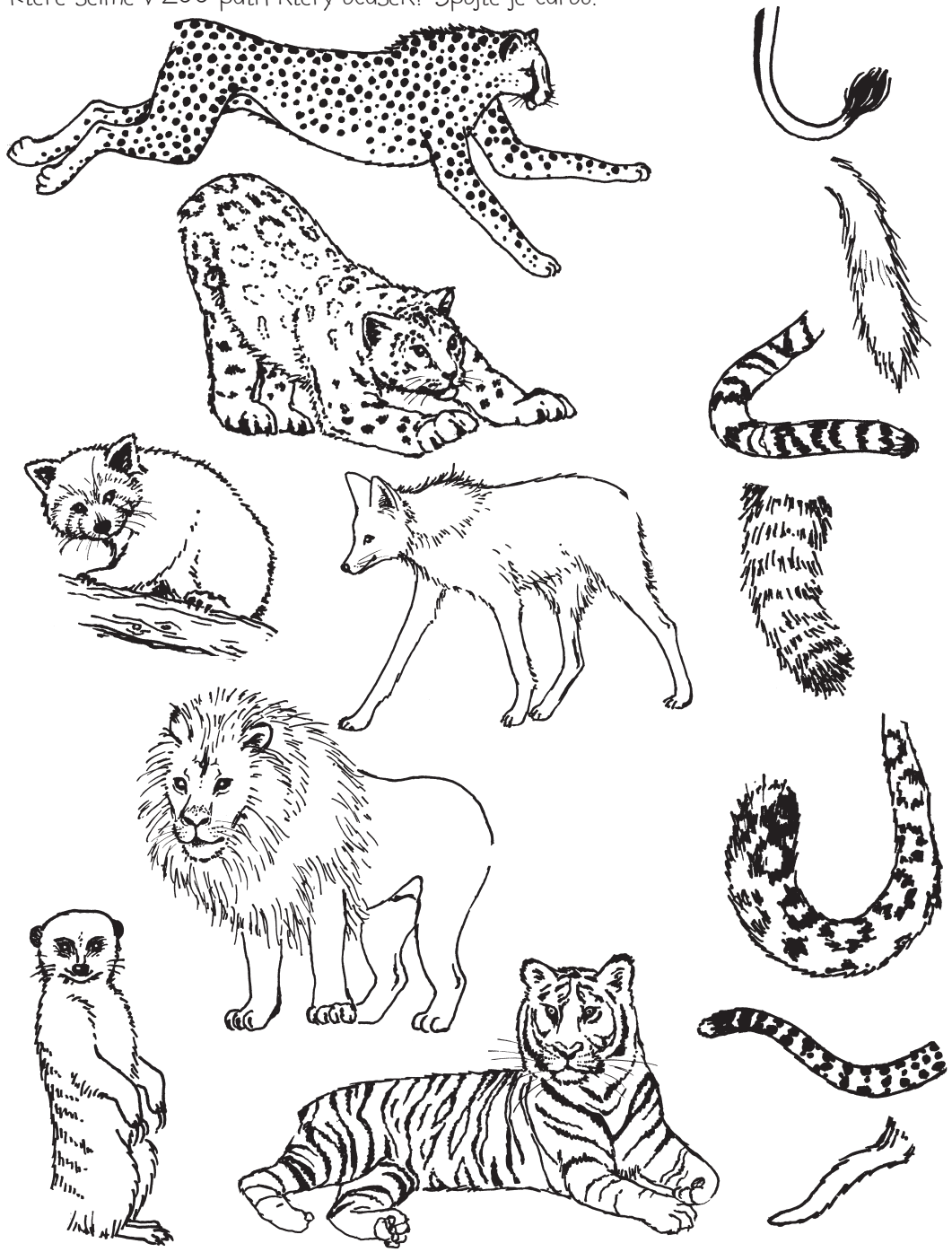

Které šelmě v ZOO patří který ocásek? Spojte je čarou.

Návrh, kresby: Mgr. Jana Modrá, www.janamodra.cz, tisk: tiskárna Irbis,
vydala ZOO Liberec, příspěvková organizace, www.zooliberec.cz
Tento materiál vznikl díky finanční podpoře Ministerstva životního prostředí ČR.

Ministerstvo životního prostředí
České republiky

ŠELMOVINY

ZOO LIBEREC

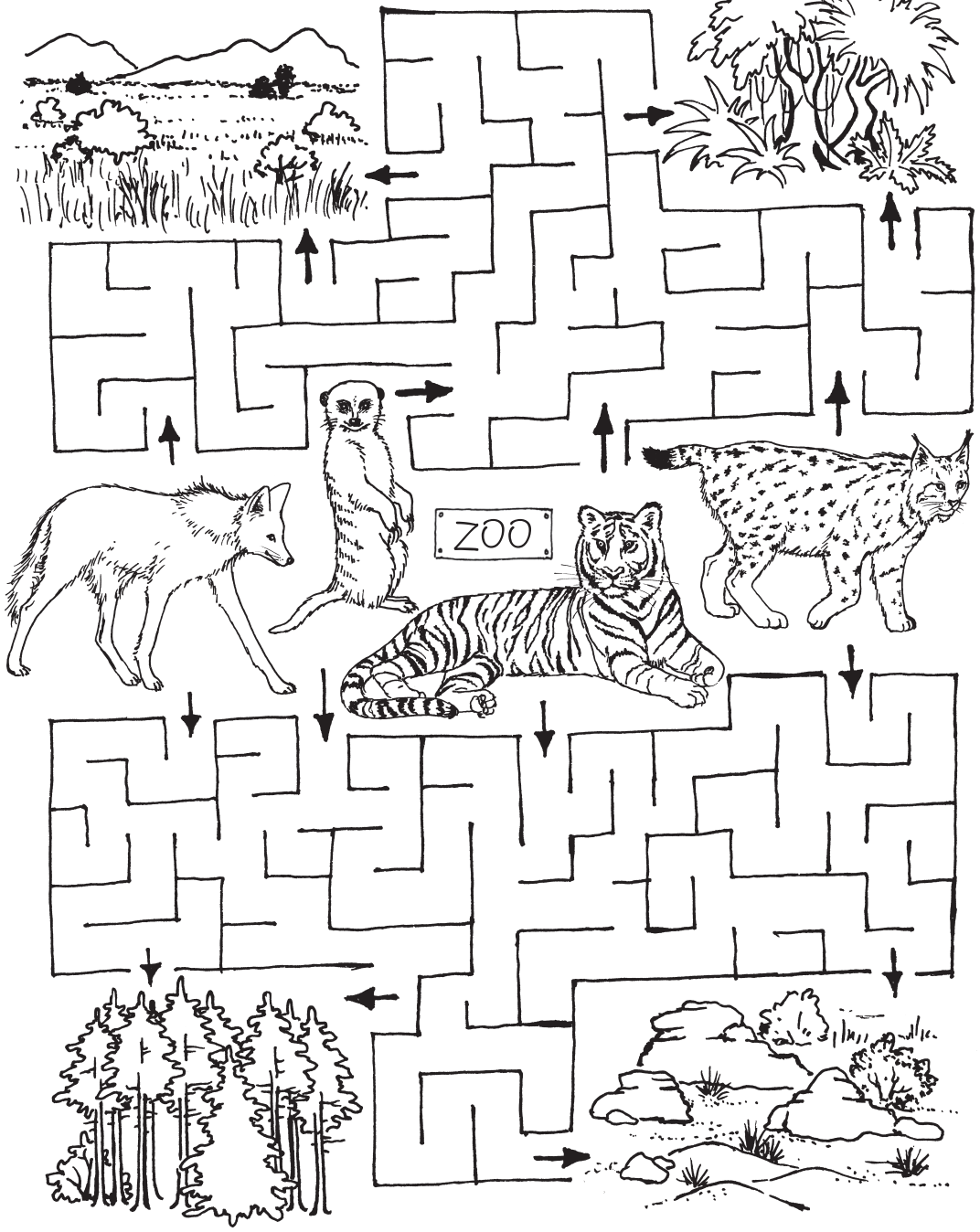

Zvířata ze ZOO se rozhodla navštívit své příbuzné. Poradíte jim, kudy a kam se mají vydat? Dopište i názvy světadílů, kde žijí.

Když vyluštíte kvíz a vybarvíte políčka v mapě podle písmen správných odpovědí, uvidíte, kde se u nás můžete setkat s rysem. ▶

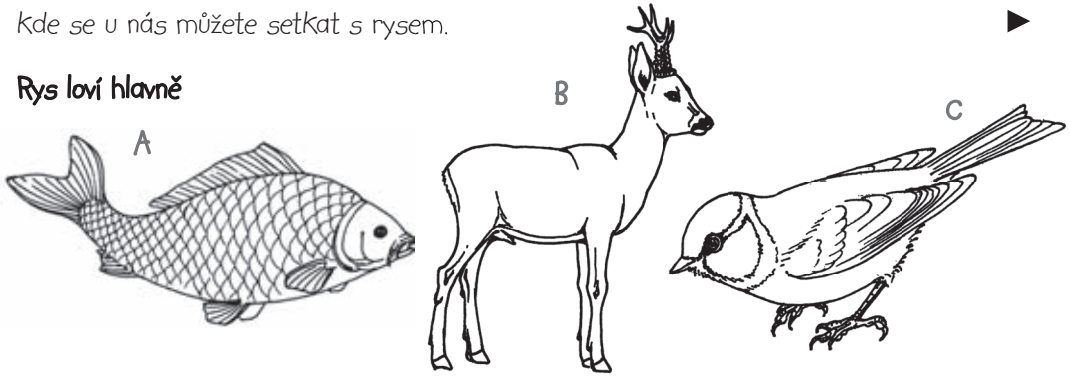

Rys loví hlavně

Rys žije

D samotářsky
E v trvalých párech
F ve smečkách

Rys je šelma

G medvědovitá
H lasicovitá
I kočkovitá

Rys má nejlépe vyvinutý

J zrak
K čich
L hmat
(říká se mu ostrovid)

Domovem rysa je

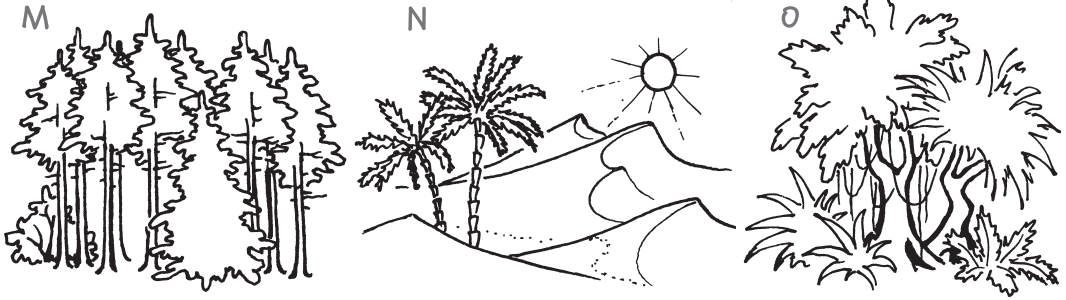

Jak vypadá stopa rysa?

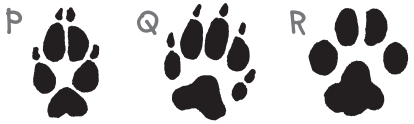

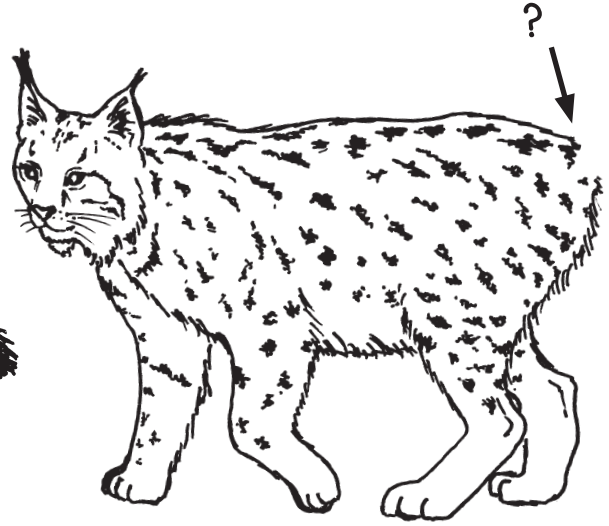

Který z ocasů patří rysovi?

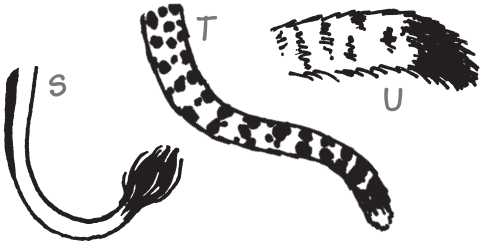

Zkuste říct, o jaké oblasti se jedná a co je pro ně charakteristické.

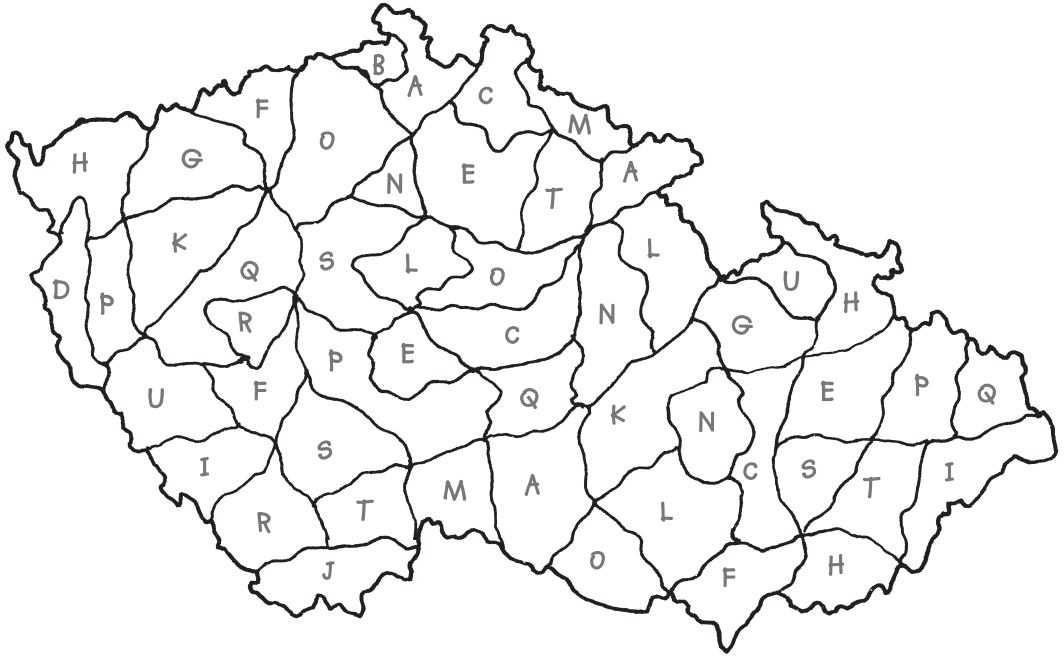

Lev i tygr patří mezi velké kočkovité šelmy. Obě se živí lovem velké kořisti, obě umí hlasitě řvát. Víte, čím se odlišují?

LEV	TYGR
.....	.....
.....	.....
.....	.....
.....	.....

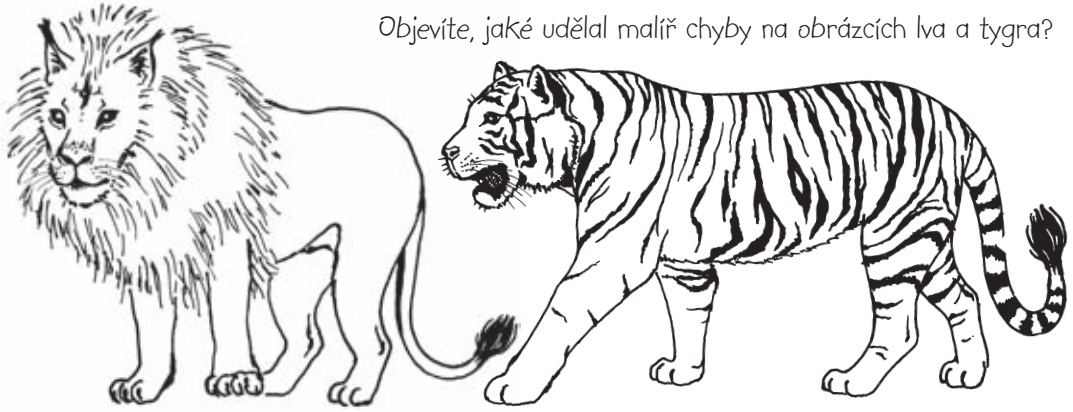

Objevíte, jaké udělal malíř chyby na obrázcích lva a tygra?